Le tiroir des bas tout seuls

Nom: _____

	1	2	3	4	5	6	7	8
A								
B								
C								
D								
E								
F								
G								
H								

Il y a des bas perdus dans la grille. Écris les coordonnées des bas perdus.

_____ _____

_____ _____ _____

_____ _____ _____

_____ _____